# Défi maths cycle 3 n°15

## La Boulimie

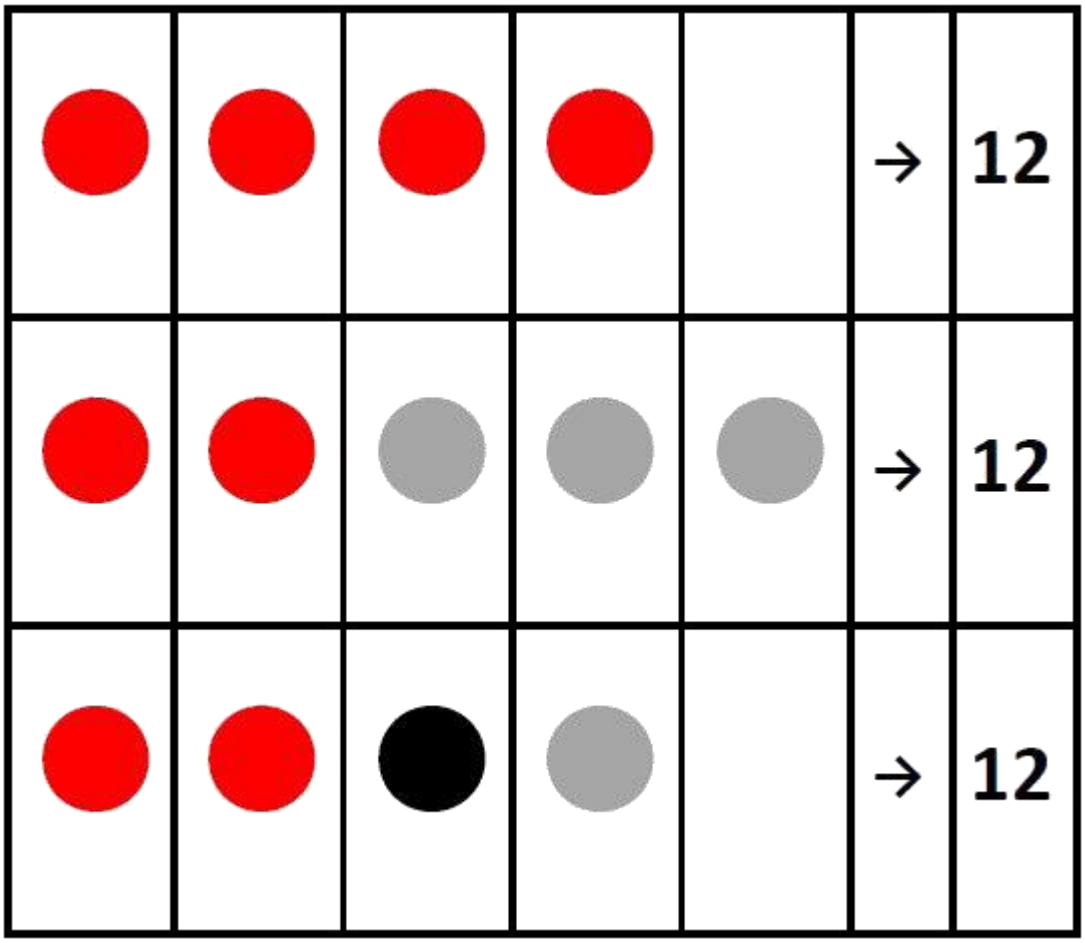

Trouvez la valeur d'une boule rouge, d'une boule grise et d'une boule noire en sachant que chaque ligne est égale à 12.