Défi maths cycle 2 n°21

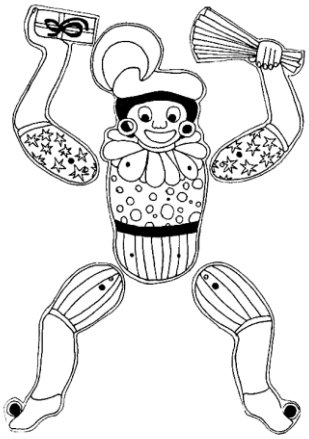

Monsieur Pantin rencontre son grand frère, qui lui ressemble beaucoup ! Comme il est beau !

Dessine son frère. Quel nom pourrais-tu lui donner ?

Monsieur Pantin passe ensuite dans une machine magique.

Oh la la, mais que lui arrive-t-il ?

Vite, il repasse dans la deuxième machine, pour redevenir comme avant…

Mais c'est encore pire !

Que lui est-il arrivé ???

Monsieur PANTIN

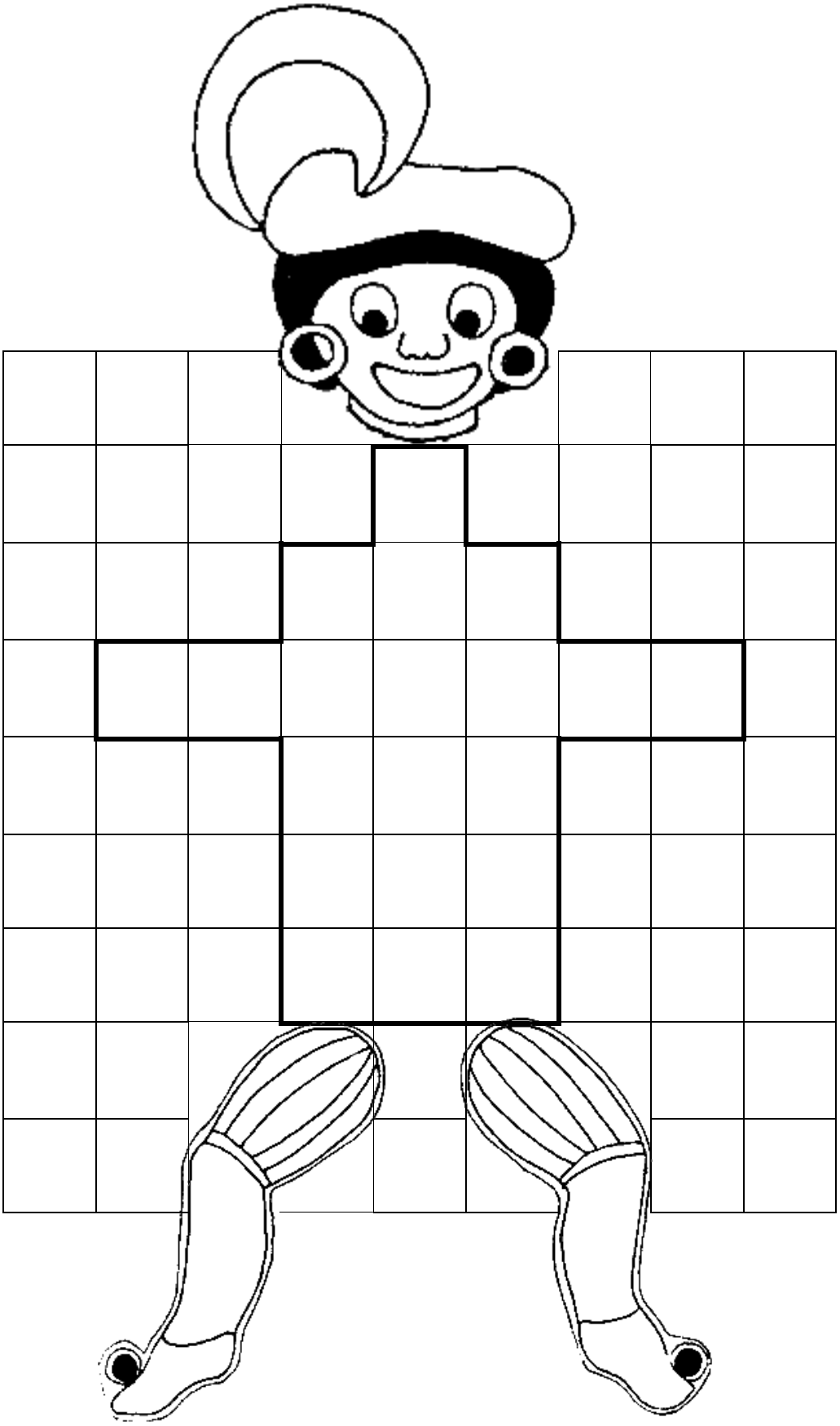

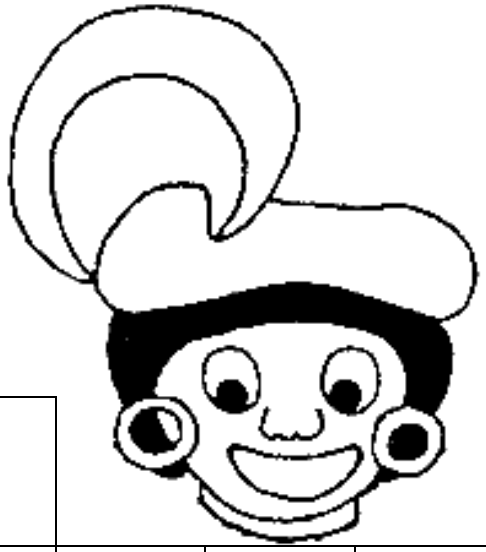

Dessine le frère de monsieur Pantin

Propose un nom pour lui.

Dessine Monsieur Pantin lorsqu'il sort de la première machine.

Oh la la !!!!! La machine n'a transformé ni sa tête ni ses jambes !

Comment vas-tu reproduire Monsieur Pantin exactement comme le modèle ?

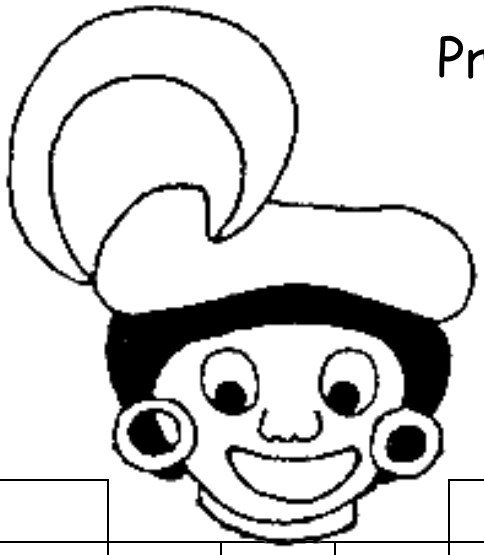

Première machine

Vite, Monsieur Pantin repasse dans la machine, pour redevenir comme avant.
Hélas, ça ne marche toujours pas !

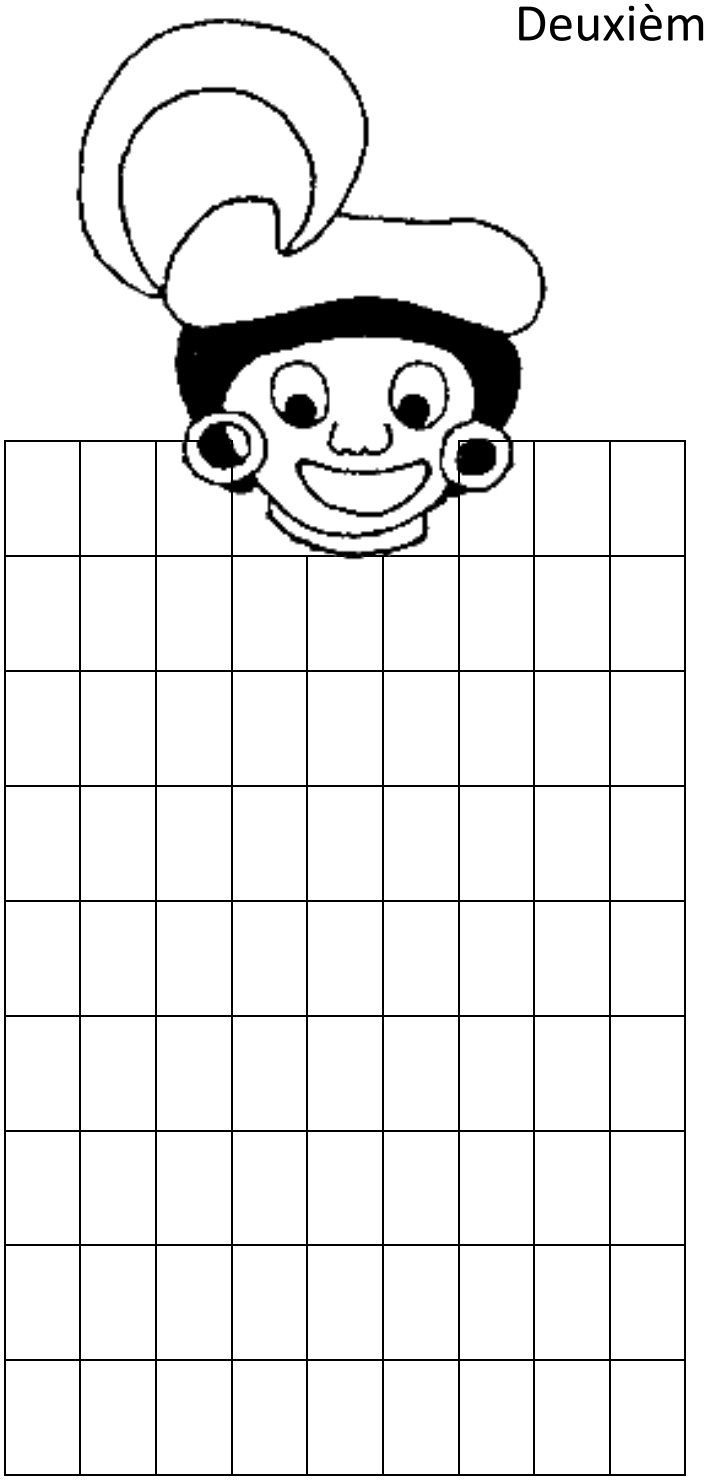

Deuxième machine

Quel nom pourrais-tu donner aux deux machines ???