Défi maths cycle 1 n°9

Les maisons

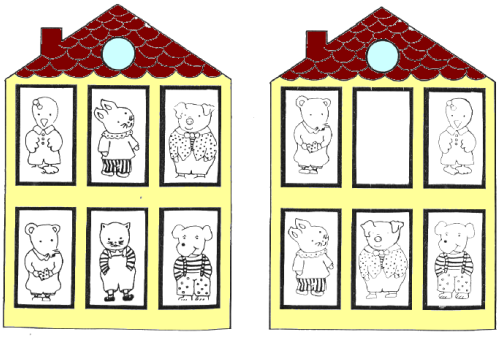

Niveau 1 : Les 6 animaux ont changé de place dans la maison. Un seul n' a pas encore trouvé sa place. Lequel ?

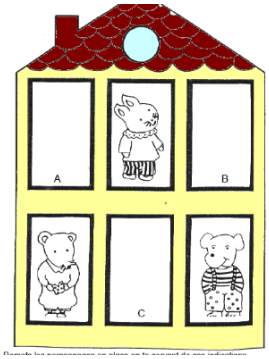

Niveau 2 : Remets les animaux en place en te servant des indications :

- Le chat est entre la souris et le chien
- Le cochon n'est pas du côté de la cheminée

Niveau 3 : Remets les animaux en place en te servant des indications :

- Le chat est du côté de la cheminée
- Le cochon est juste au-dessus du chat
- La souris est juste à côté du cochon
- L'oiseau n'est pas en bas

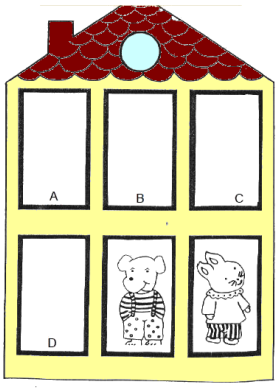

Niveau 1

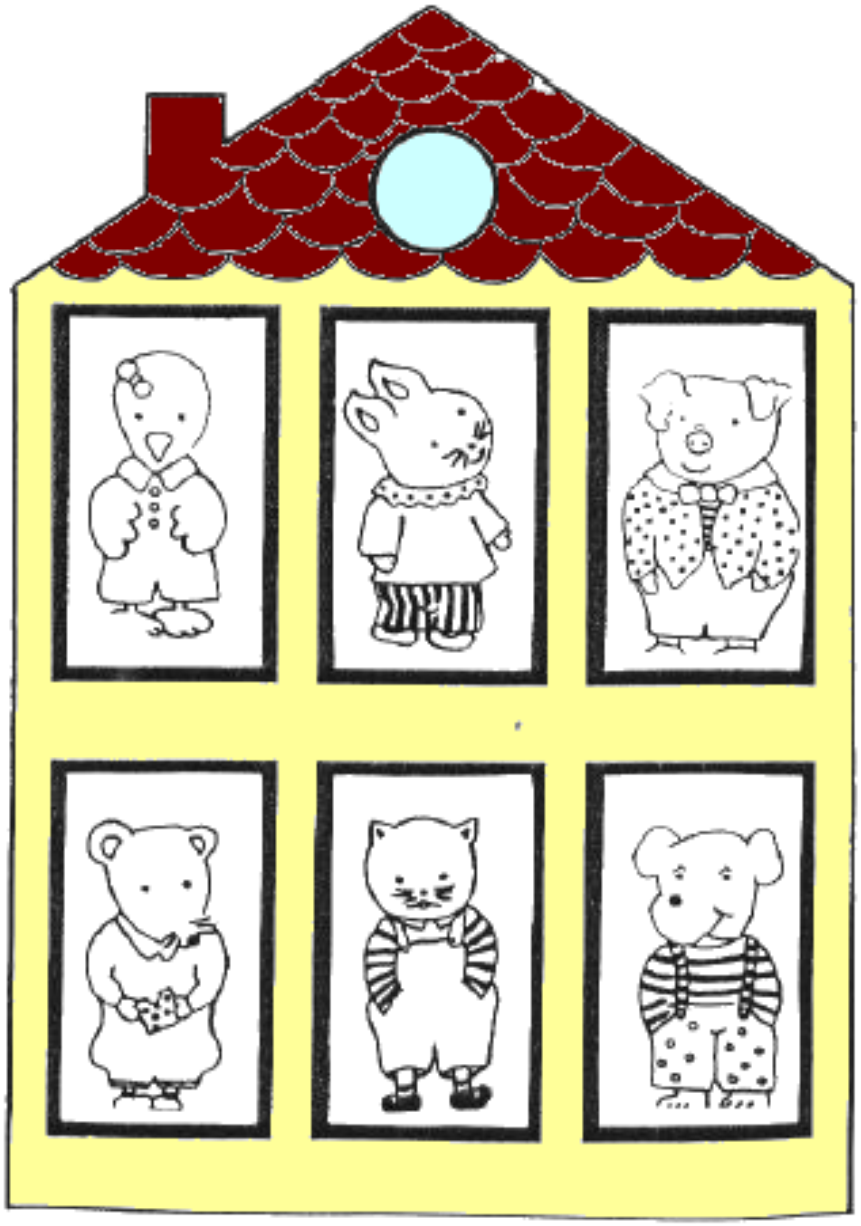

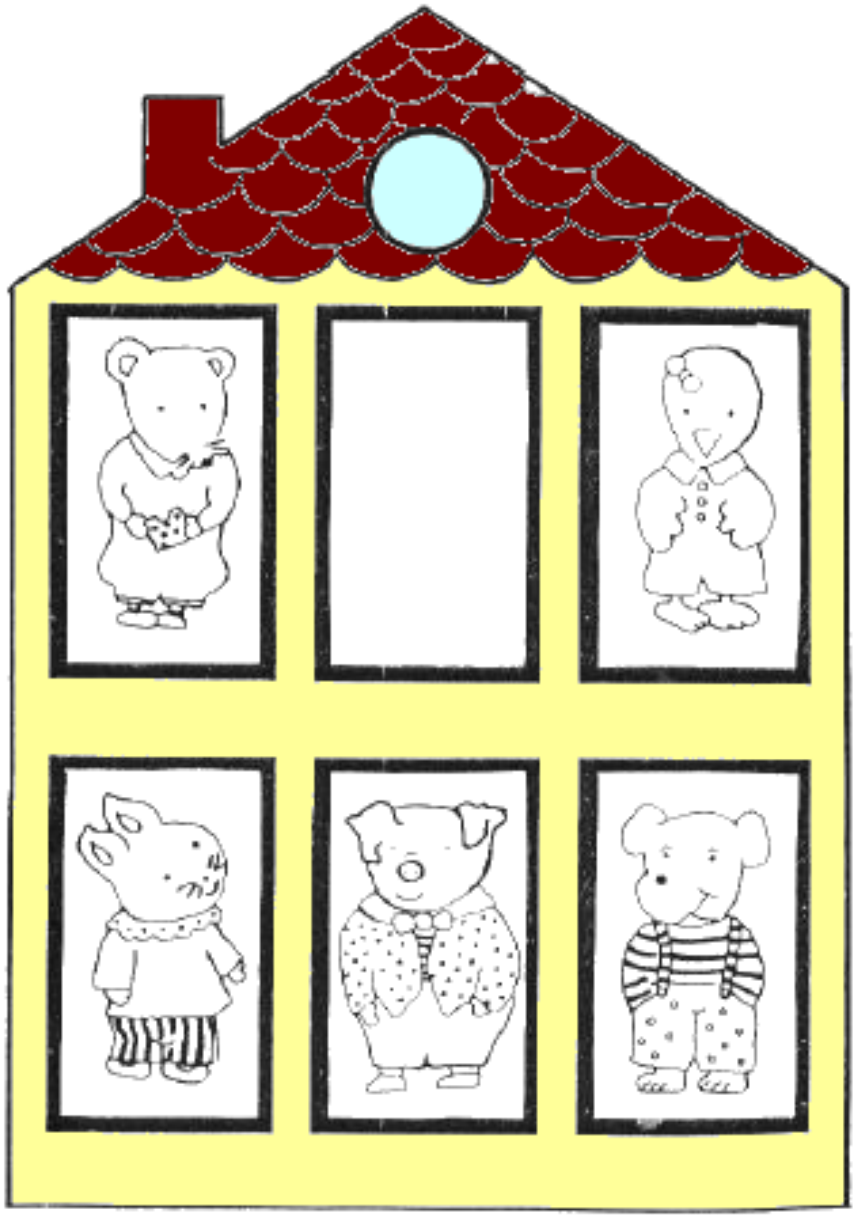

Niveau 2

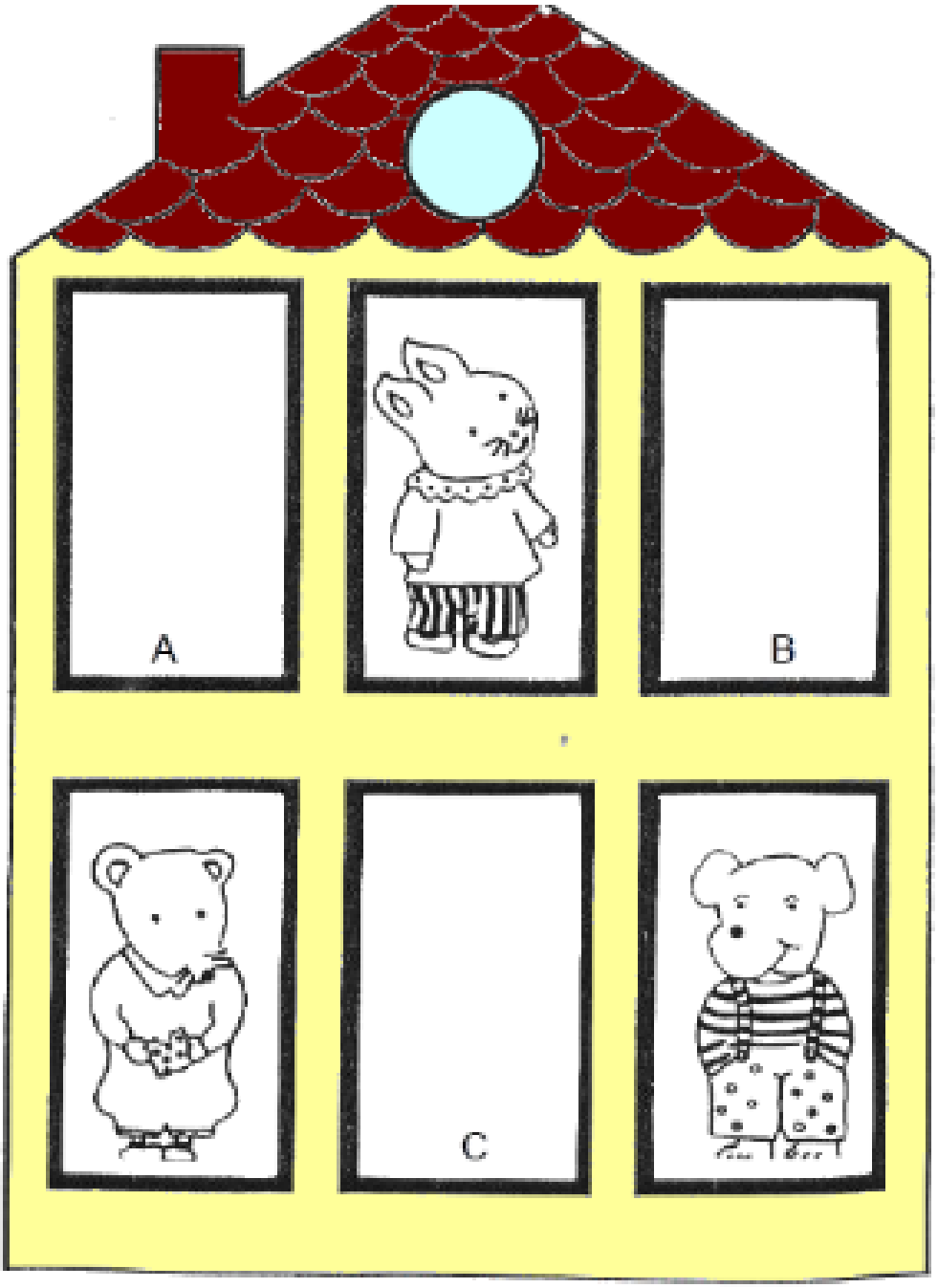

Niveau 3

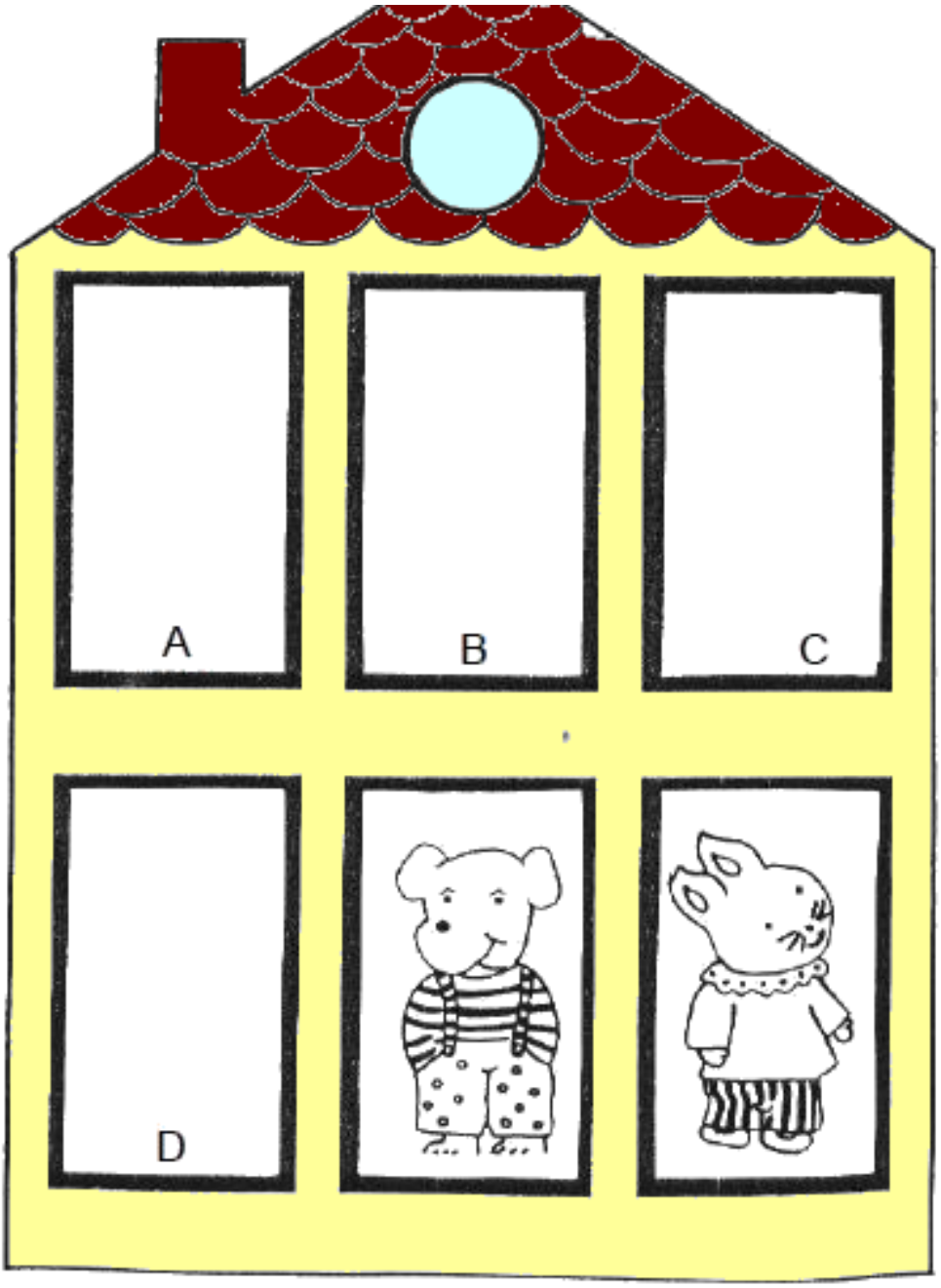

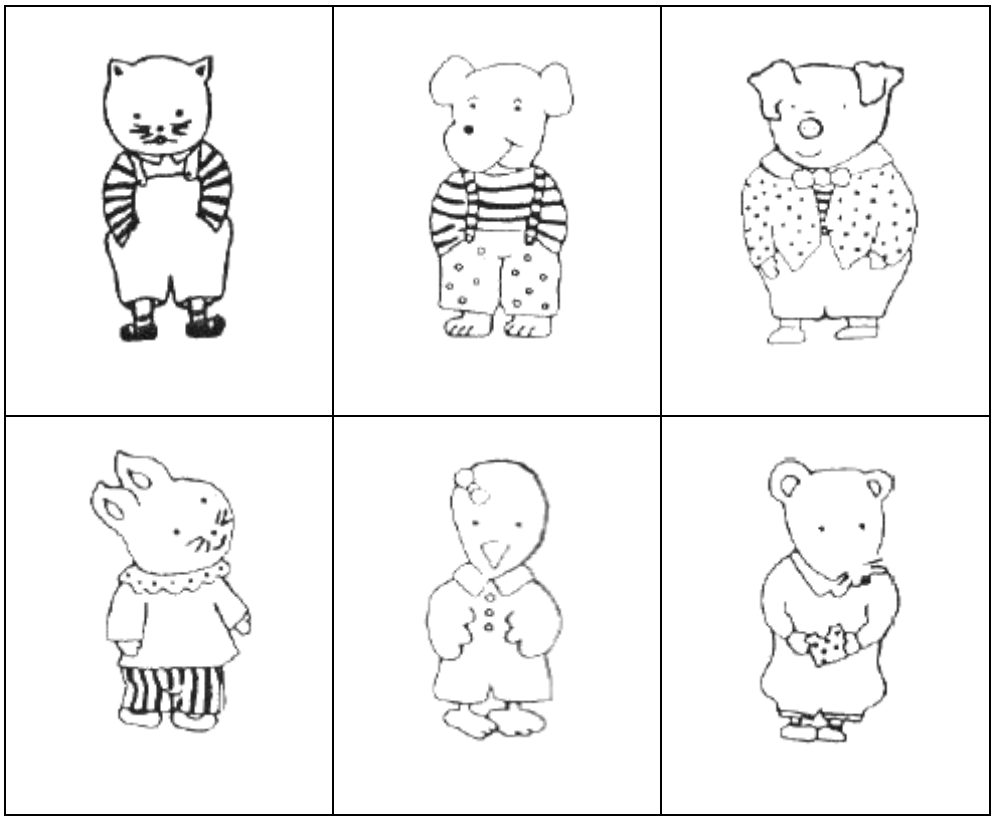

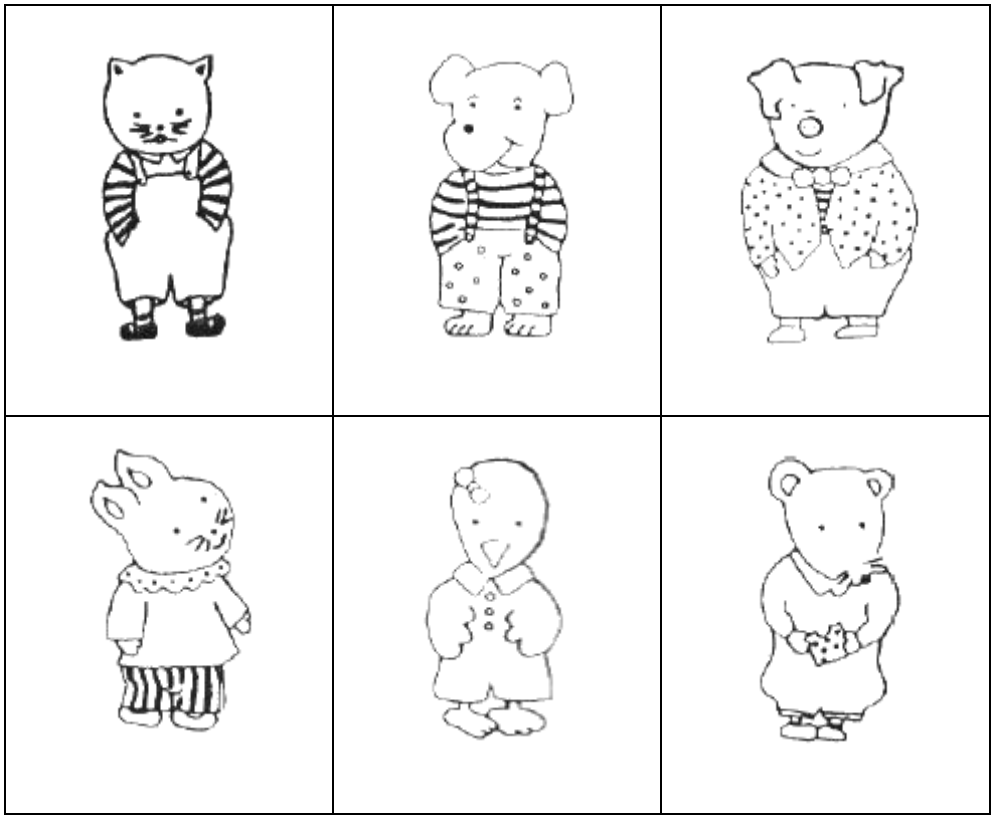