Défi maths cycle 1 n°3

Poules et Moutons

PS

Quel animal doit-on coller pour avoir AUTANT de moutons que de poules ?

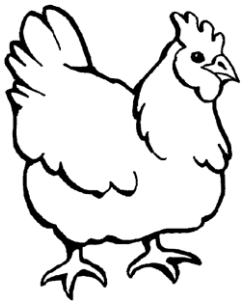

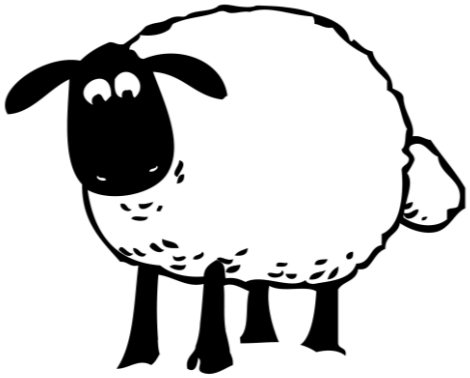

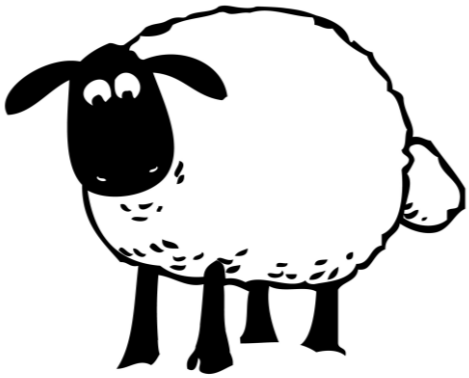

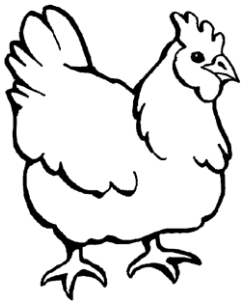

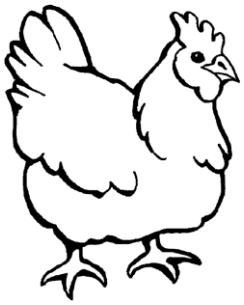

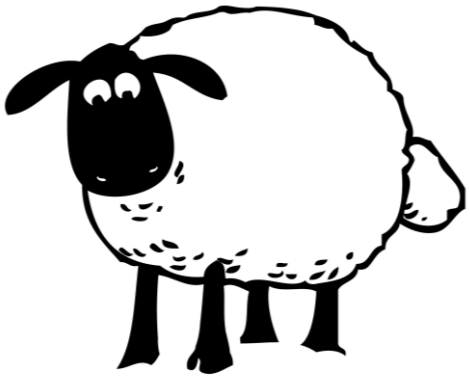

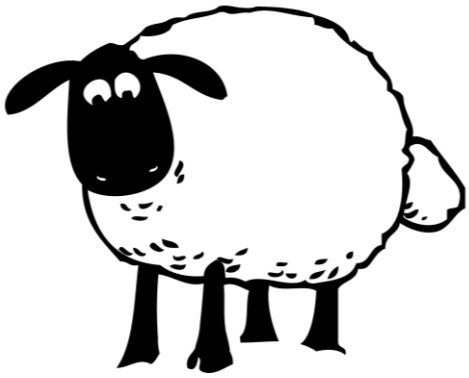

MS

Julie a trois poules et deux moutons. Avec ses deux amis, elle s'amuse à compter toutes les pattes de ses animaux.

Julie dit : « Il y 12 pattes ».

Pauline dit : » Il y a 14 pattes ».

Léo dit : « Il y a 16 pattes ».

Qui a raison ?

3	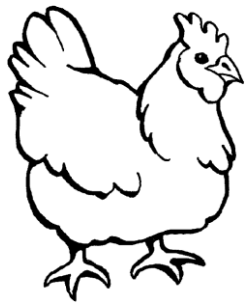
2	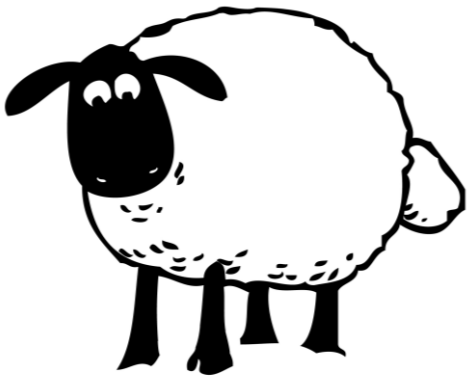

GS

Les poules se sont enfuies !!

Il faut AUTANT de pattes de poules que de pattes de moutons.

Combien faut-il coller de poules ?

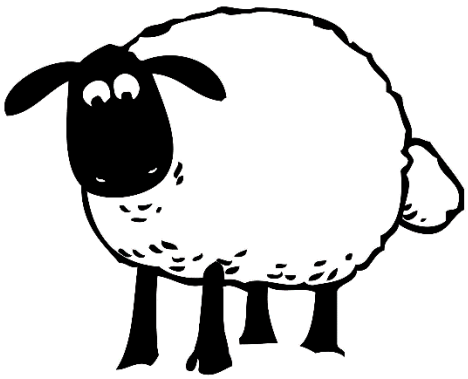

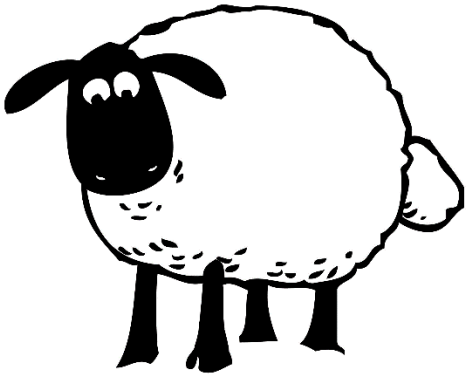

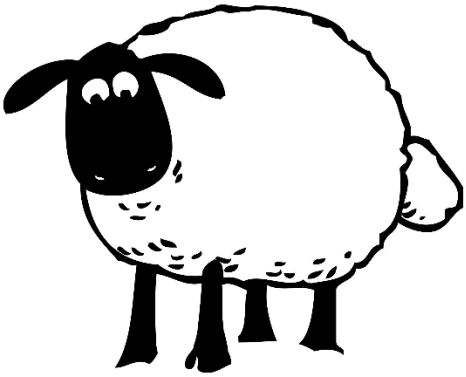

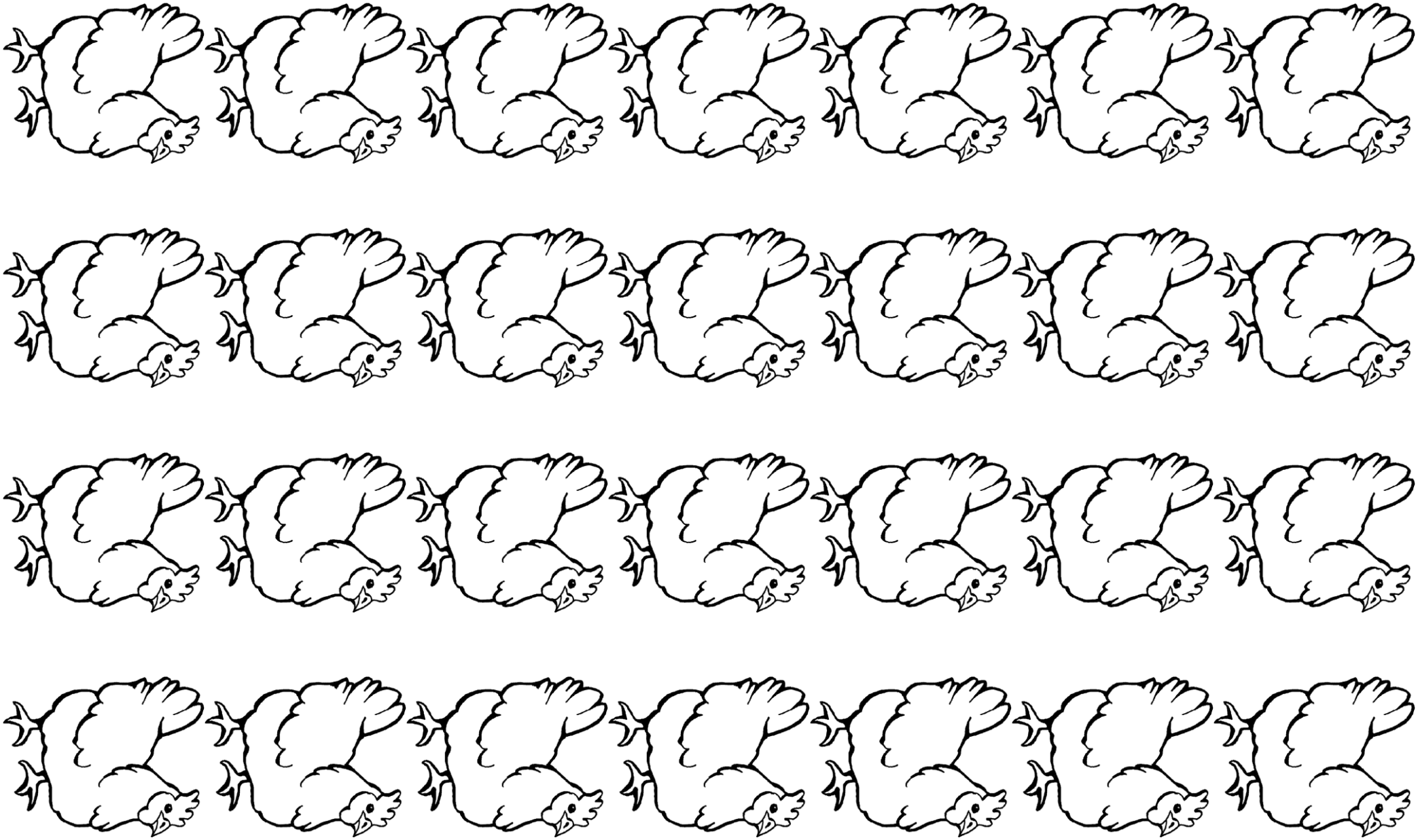

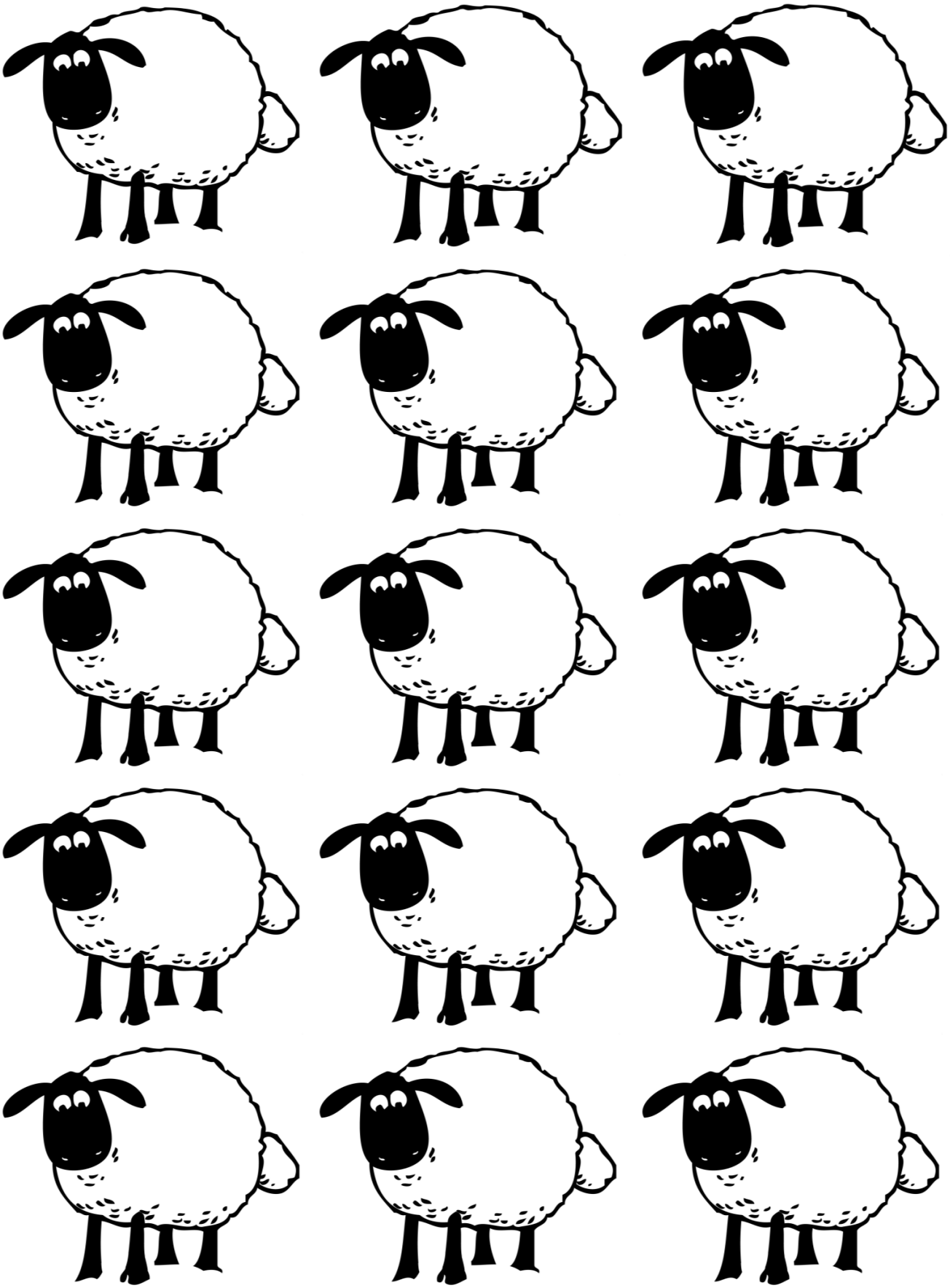