Défi maths cycle 1 n°17

La ferme de Madame Jeanne

« Dans la ferme de Madame Jeanne, il y a 2 vaches, 5 poules et 1 lapin.
Combien cela fait-il de pattes, de têtes et d'ailes ? »

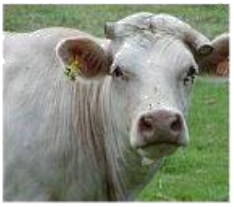

2 vaches

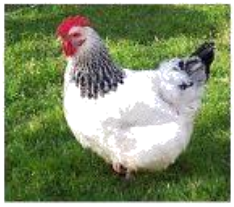

5 poules

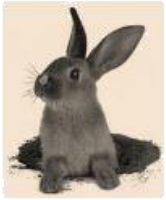

1 lapin

Nombre de pattes 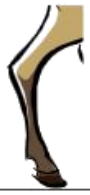	
Nombre de têtes 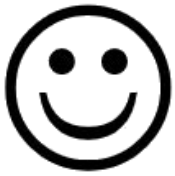	
Nombre d'ailes 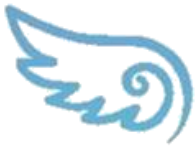	