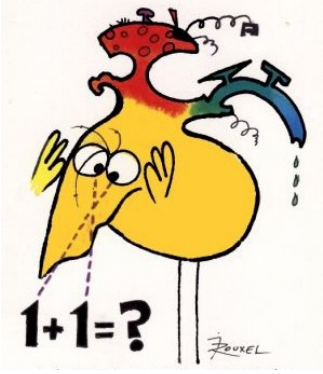

Défi mathématique

N°5 cycle 2

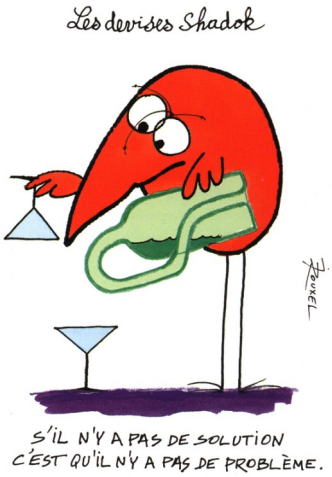

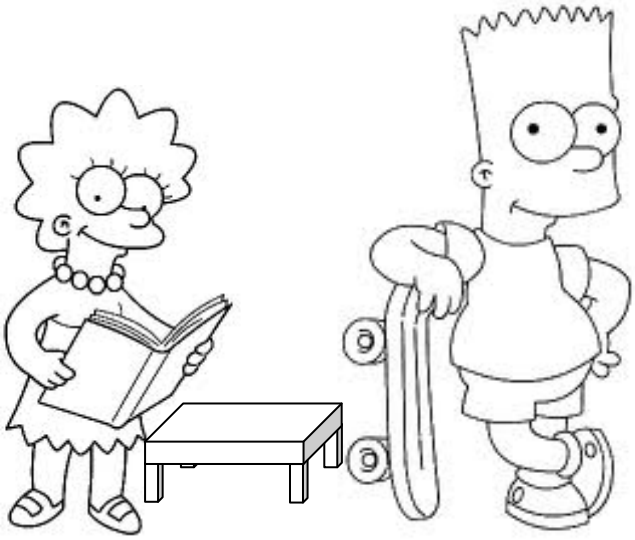

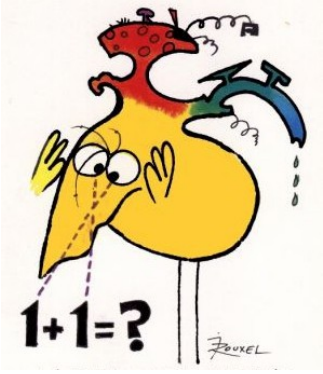

Bart mesure 91 cm.
Lisa mesure 78 cm.
Pour être aussi grande que son frère, Margot monte sur un petit banc.
Combien mesure le banc ?

Défi mathématique

N°3 cycle 2 (CE1)

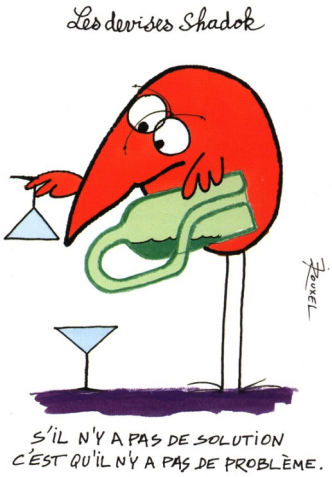

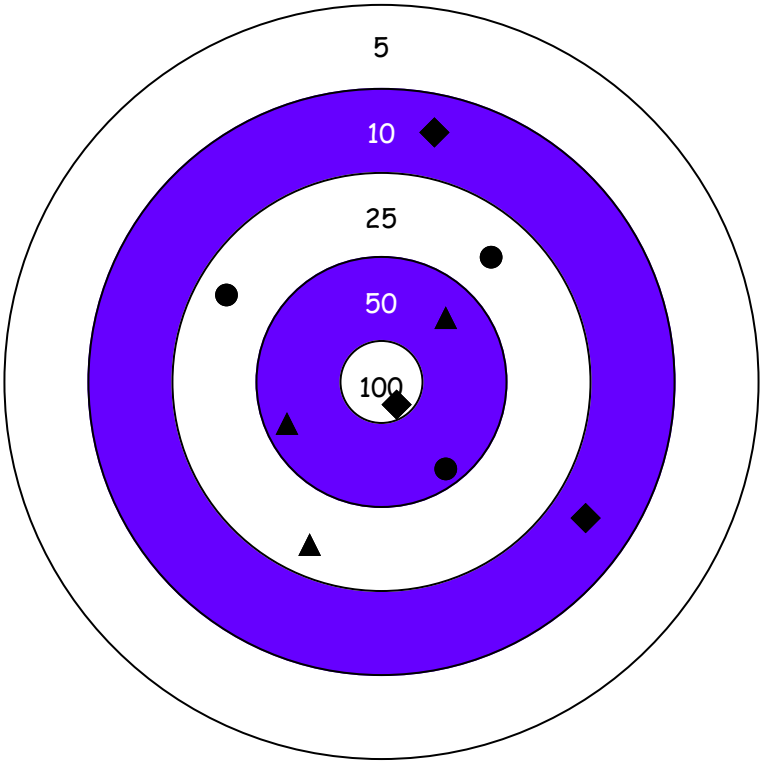

◆ Jean

● Tom

▲ Léa

Qui a gagné ?

Avec quel score ?